دانشگاه پیام نور اصفهان

تکلیف سری پنجم نقشه کشی صنعتی ۱

با توجه به دو نمای داده شده، تصویر مجسم ایزومتریک قائم جسم را رسم کنید.

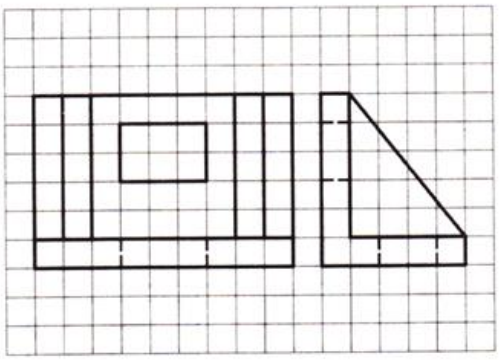

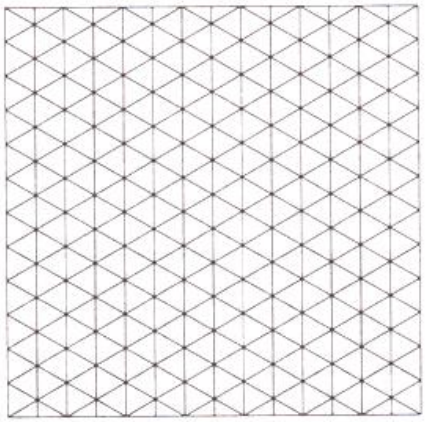

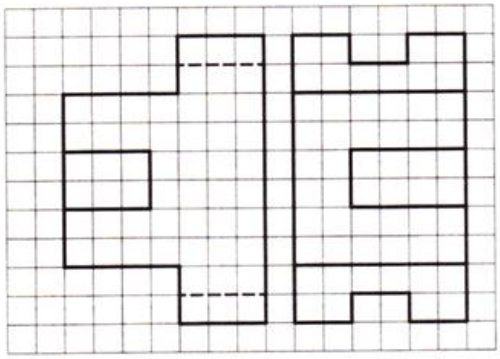

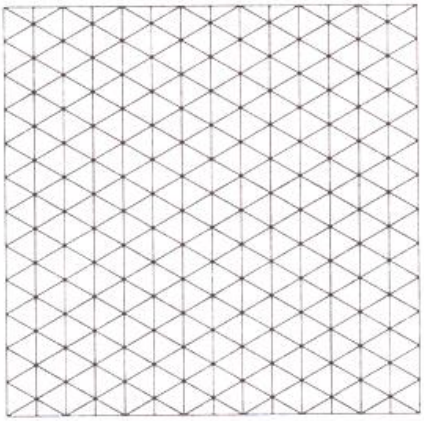

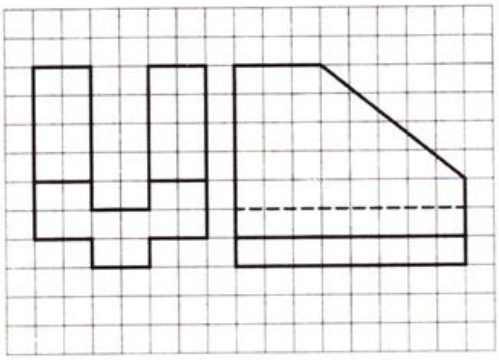

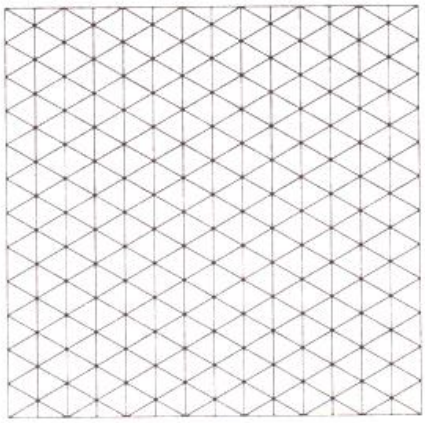

با توجه به دو نمای داده شده، تصویر مجسم ایزومتریک قائم جسم را رسم کنید.

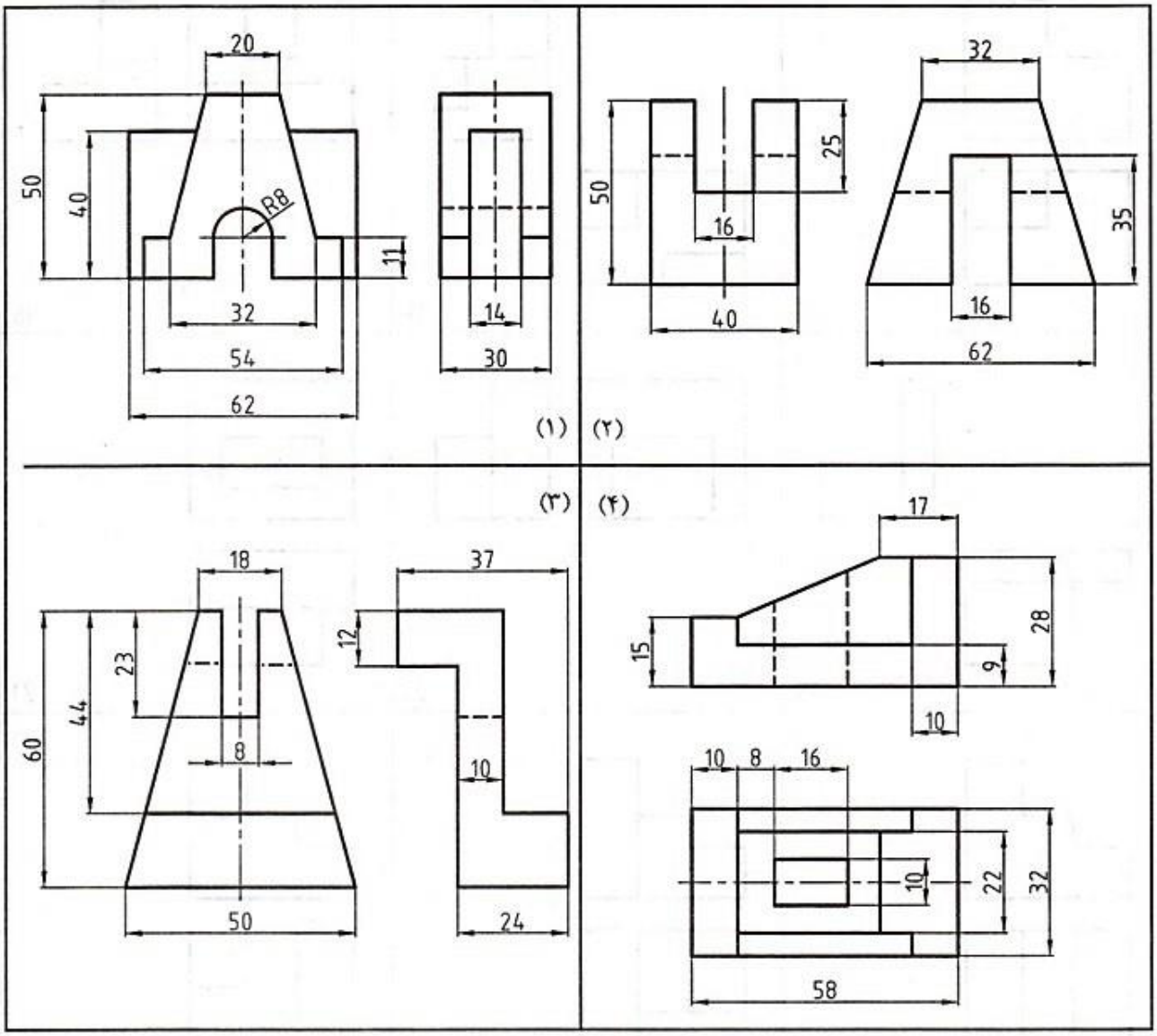